Förderziele

- Zahlenverständnis
- Mengenverständnis
- Feinmotorik

Rot oder Blau?

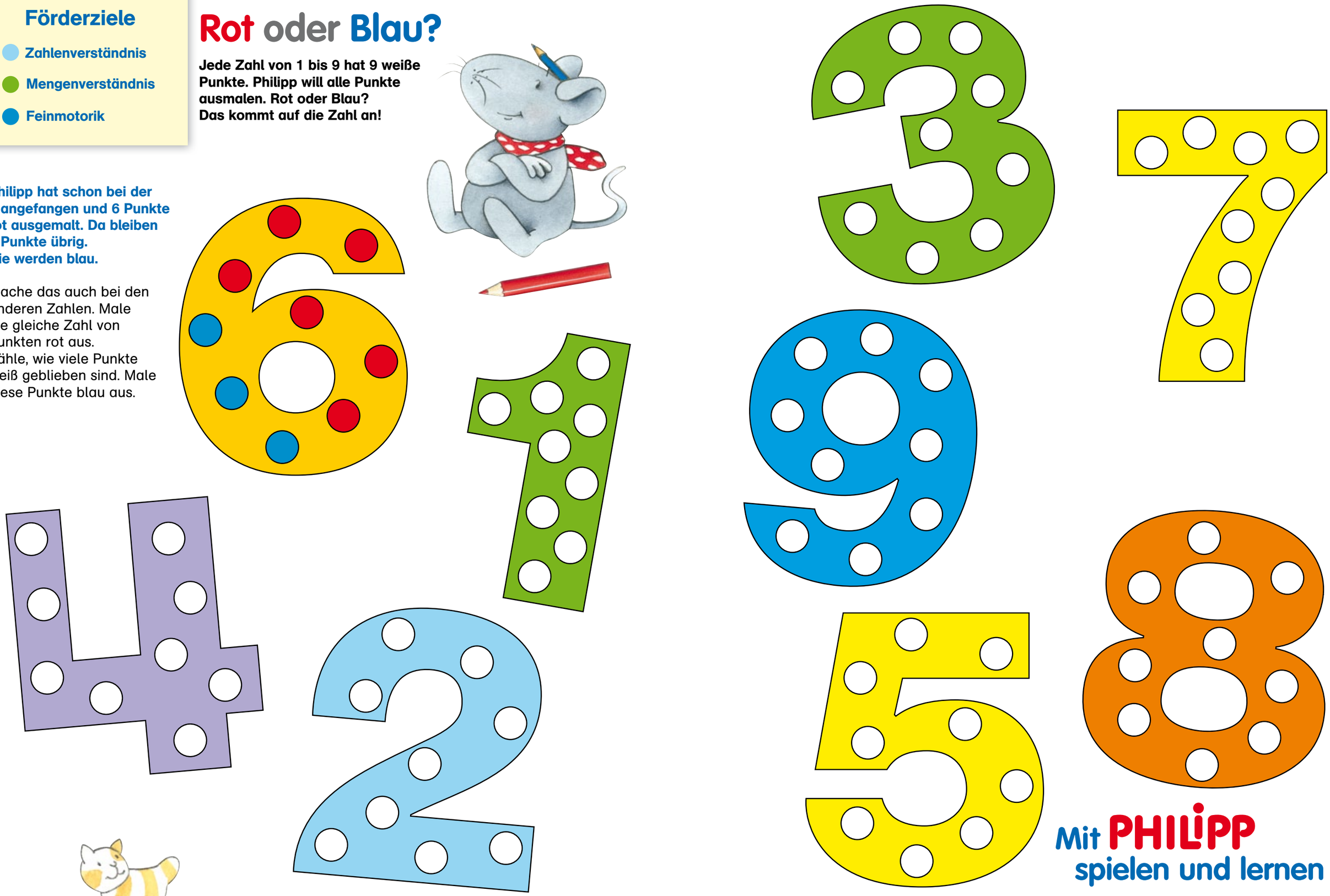

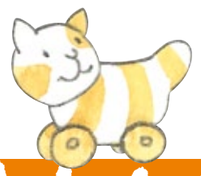

Jede Zahl von 1 bis 9 hat 9 weiße Punkte. Philipp will alle Punkte ausmalen. Rot oder Blau? Das kommt auf die Zahl an!

Philipp hat schon bei der 6 angefangen und 6 Punkte rot ausgemalt. Da bleiben 3 Punkte übrig. Die werden blau.

Mache das auch bei den anderen Zahlen. Male die gleiche Zahl von Punkten rot aus. Zähle, wie viele Punkte weiß geblieben sind. Male diese Punkte blau aus.

Mit PHILIPP spielen und lernen